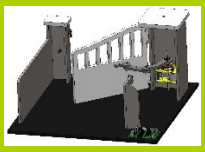

FICHE D'ACTIVITÉ

Séquence S12 :
Comment accéder à un espace clos ?

Activité 12.2 : Comment s'effectue le mouvement d'ouverture du portail ?

académie Bordeaux
CC BY NC SA

Cycle 4	J'ai réussi mon travail si …. (niveau de maîtrise : I/F/S/T ou couleurs)			
Niveau : 4ème	**(Domaine) Compétence Socle**	**Objectif (déclinaison)**	**Moi**	**Prof.**
	(D1-3) Communiquer à l'aide d'outils adaptés (schéma)	Je comprends et sais expliquer la structure et le fonctionnement d'un objet		
Durée : 50 minutes	(D2-2) Travailler en groupe	Je prends part à la production finale		
	(D4-3) Interpréter / Raisonner / Analyser	Je suis capable d'identifier des fonctions assurées par un objet technique		

Fiches de synthèse : MSOST-1-5-FE1a / MSOST-1-5-FE1b — *Collège F. Mitterrand @ Créon* club-techno.org

Objectifs de l'activité :
- Analyser le mouvement d'ouverture d'une maquette de portail automatique

Fait

1°) Problématique (réflexion à l'oral) :

✔ Pour libérer le passage, quel doit-être le mouvement du portail ? _____ ❑

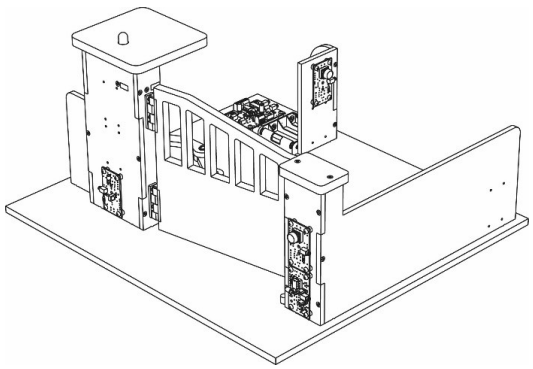

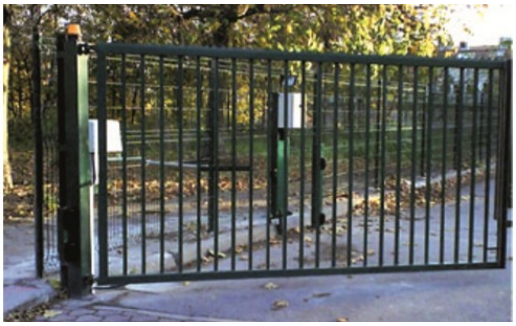

2°) Activité / Recherche (à faire en groupe sur la feuille réponse – durée 45 minutes) :

Lors de la conception d'un objet il est souvent utile de travailler d'abord sur une maquette à l'échelle réduite, associée, souvent, à une maquette numérique :

Observez la maquette fournie, expliquez son fonctionnement en réalisant un schéma légendé (un pour le groupe) en répondant aux questions suivantes :

✔ Passez en **rouge** sur le dessin *(du document réponse)* les parties **mobiles**. ❑

✔ Dessinez une ou des flèches sur le dessin de la maquette pour bien montrer le ou les mouvements possibles de la barrière (rotation, translation?) ❑

✔ Quels éléments permettent de faire pivoter la barrière ? Il y en a plusieurs, **nommez-les** *(sur le document réponse)*. **Pour cela, vous créerez une légende (numéros et termes) sur la feuille-réponse** ❑

✔ Passez en **bleu** sur la photo (zoom) l'élément qui génère le mouvement. Quel est son nom ? : ❑

_____

✔ Passez en **vert** sur la photo (zoom) les éléments qui transmettent le mouvement au portail. ❑

✔ Donnez **un titre** à ce schéma ❑

Ressources à votre disposition : Maquette réelle

Maquette numérique (fichiers e-drawings dans le lecteur College33_Classe-XXX\Technologie\Séquence 12\)

Trace écrite de cette partie :

J'ai appris, j'ai réalisé, j'ai découvert …

_____

_____

_____

_____

Nom / Prénom du/de la scribe : _____ Nom du groupe : _____ Classe : _____